Exercice complémentaire - Séquence 27 page 41

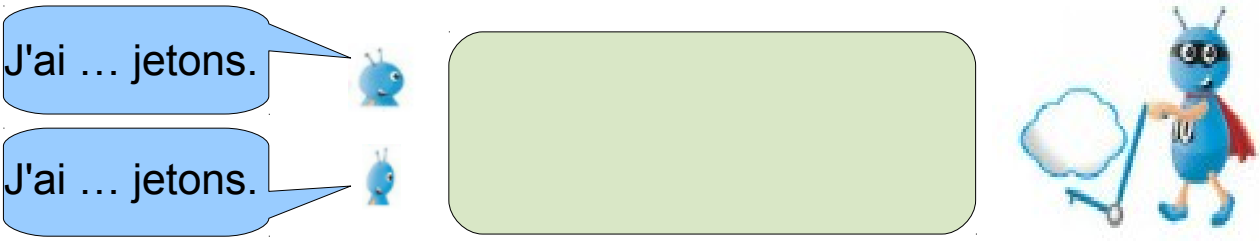

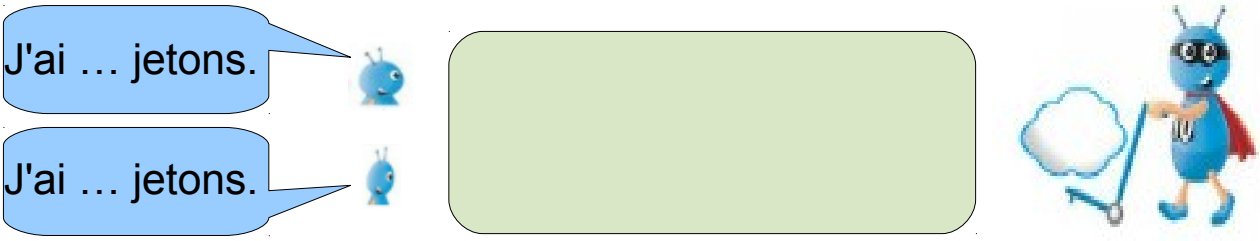

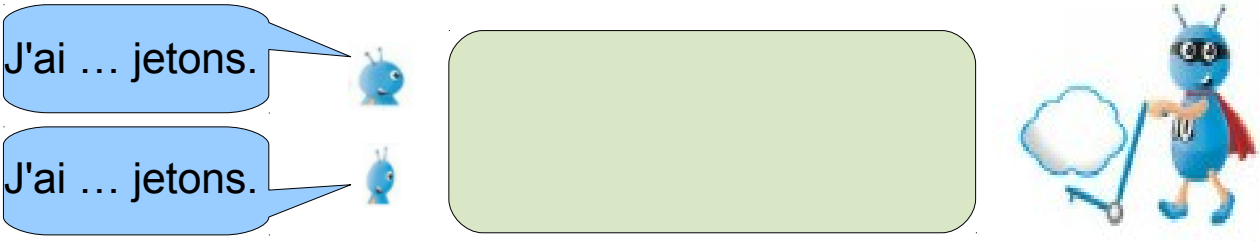

Combien faut-il donner à Minibille pour que les deux amis aient le même nombre de jetons ?

Exercice complémentaire - Séquence 27 page 41

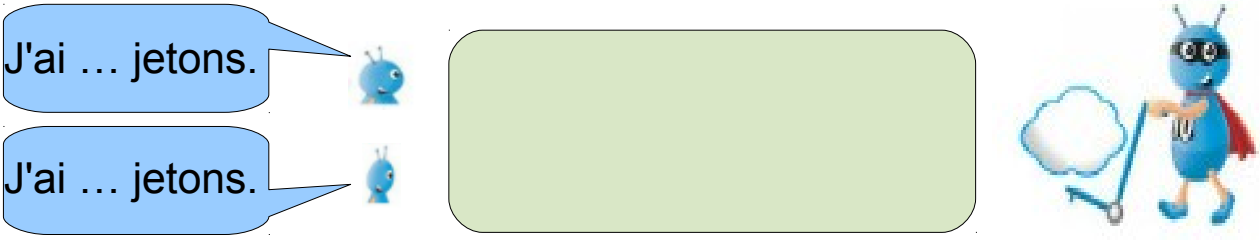

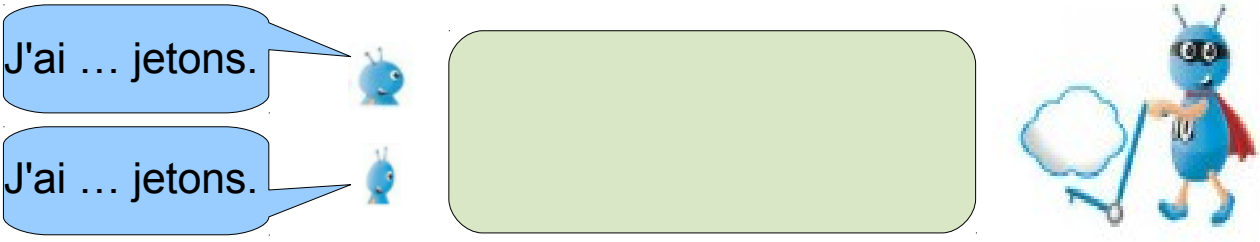

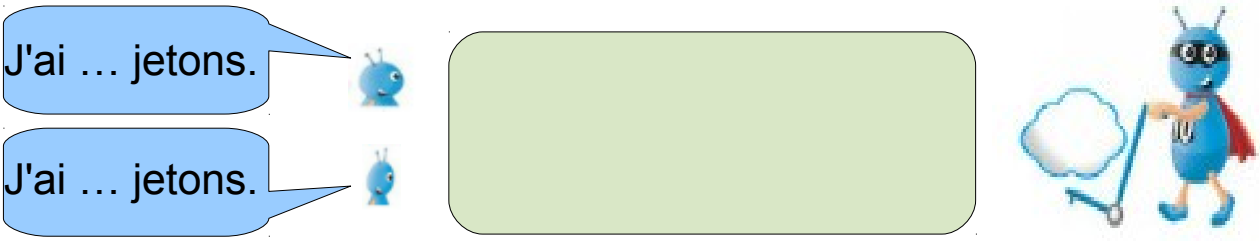

Combien faut-il donner à Minibille pour que les deux amis aient le même nombre de jetons ?