Groupe les billes de 10, **dessine** les boîtes pleines et les billes isolées comme Dédé et **réponds**.

Avant : 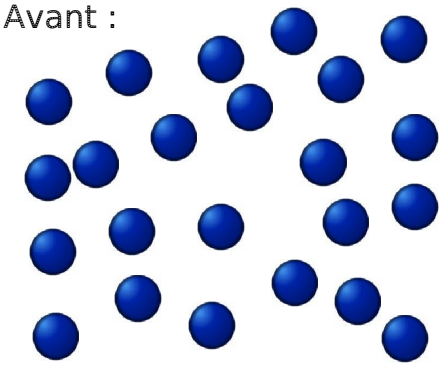	Après :	
Avant : 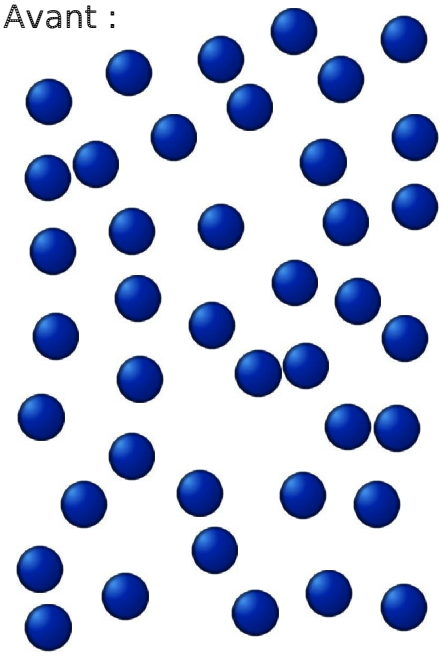	Après :	

Il y a ..... groupes de dix pleines et ..... billes isolées.
Il y a ..... billes en tout.